FICHA DE TRABAJO DE MATEMATICAS

Nombre:

Fecha: 11 / 08 / 2020

1-

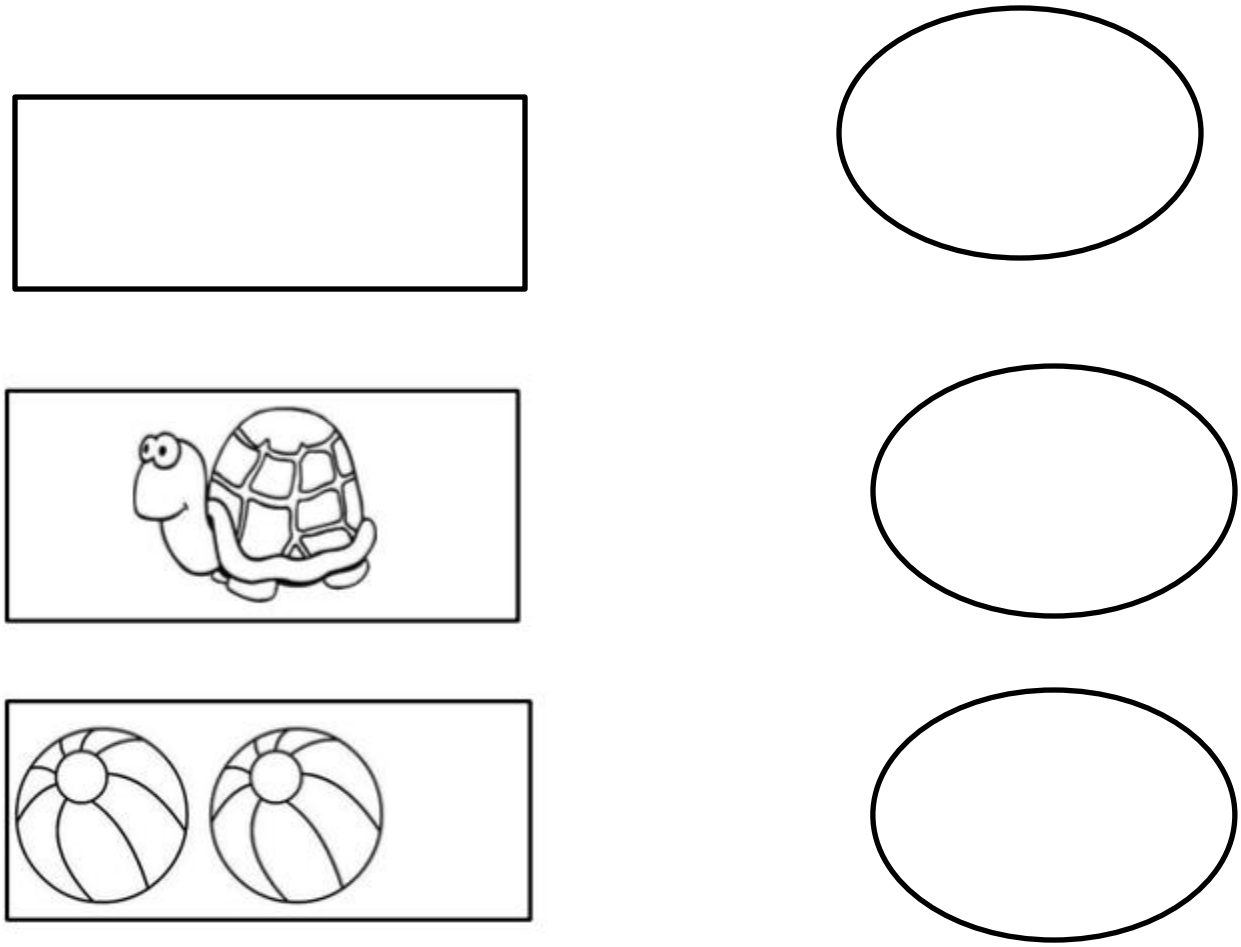

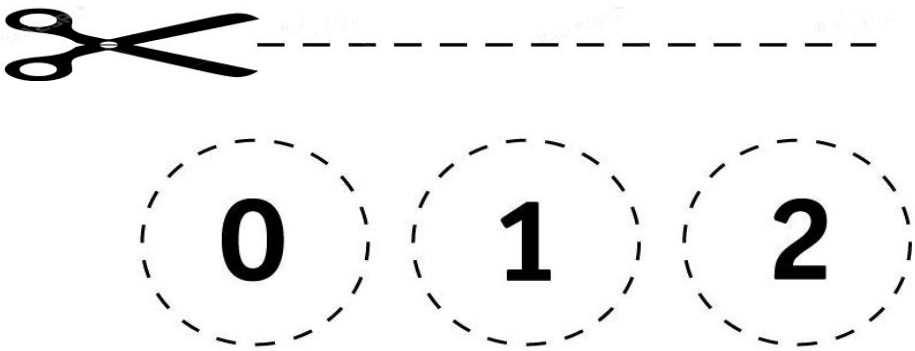

Contar la cantidad de objetos en los rectángulos y luego recortar los números de abajo y pegar al lado según corresponda:

FICHA DE TRABAJO DE MATEMATICAS
(Ver capsula explicativa)

Nombre:

Fecha: 18 / 08 / 2020

1-

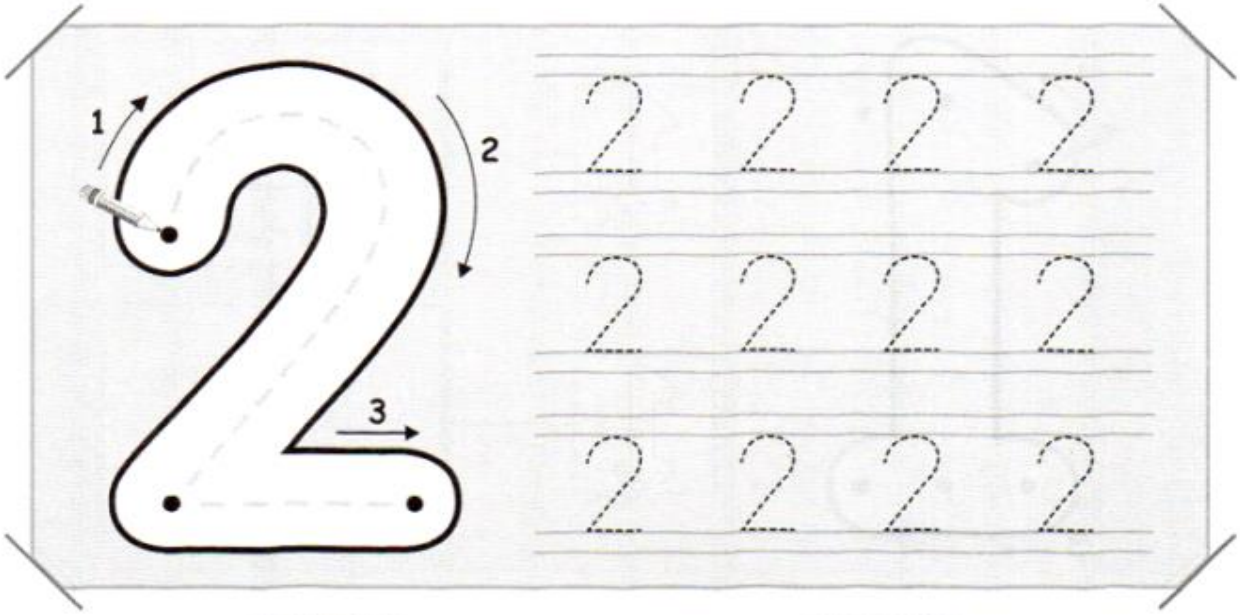

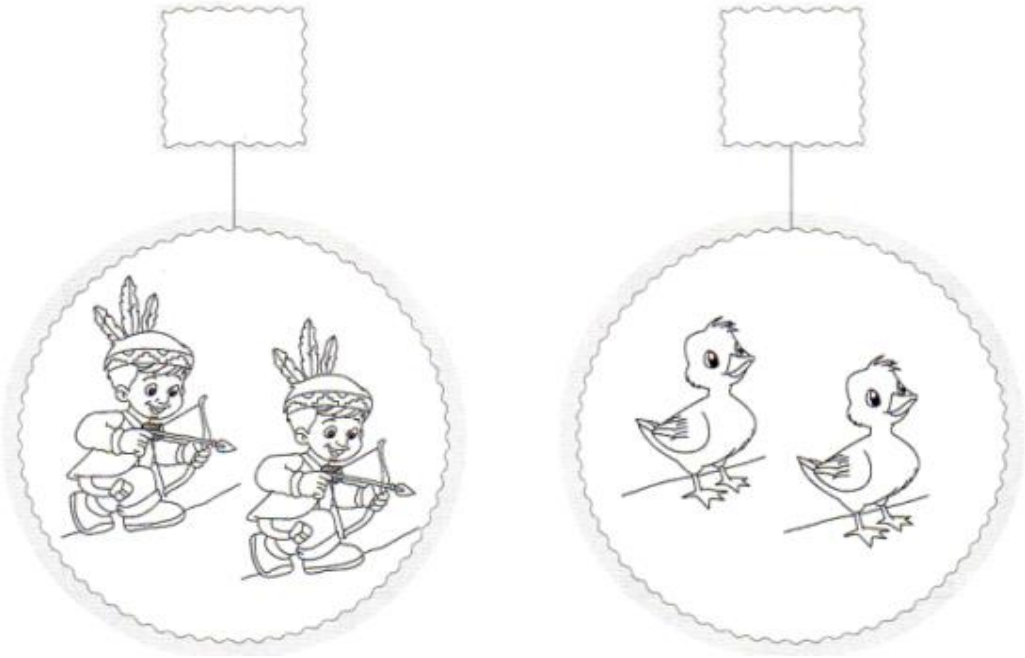

Rellena el número dos con los materiales que tengas disponible en casa, traza con lápiz de mina todos los números dos y por ultimo cuenta cada objeto y grafica el numero según corresponda:

FICHA DE TRABAJO DE MATEMATICAS
(Ver capsula explicativa)

Nombre:

Fecha: 25 / 08 / 2020

1-

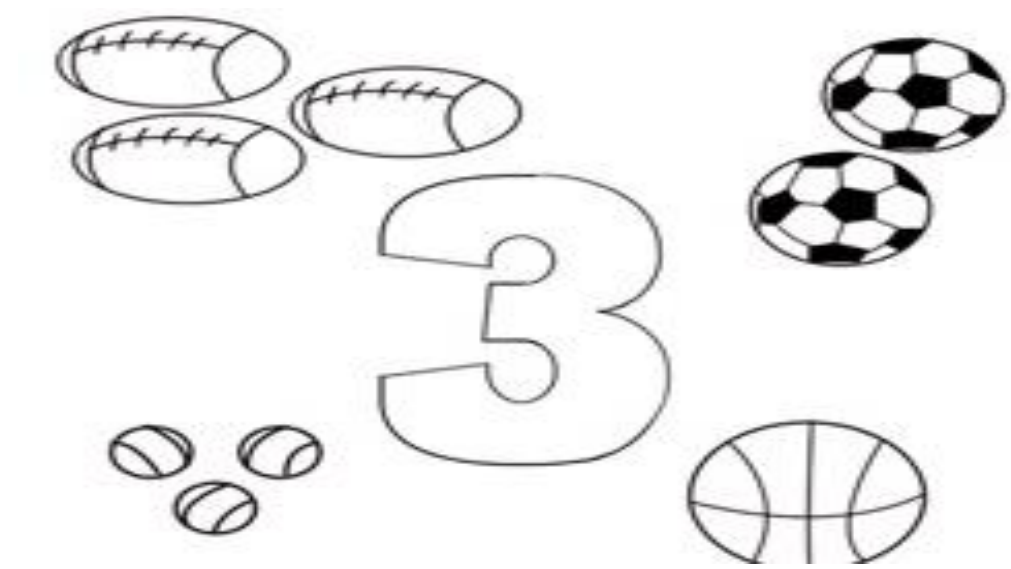

Pinta el número tres con tú color favorito, luego cuenta las pelotas y encierra en un círculo donde hayan tres pelotas iguales

2-

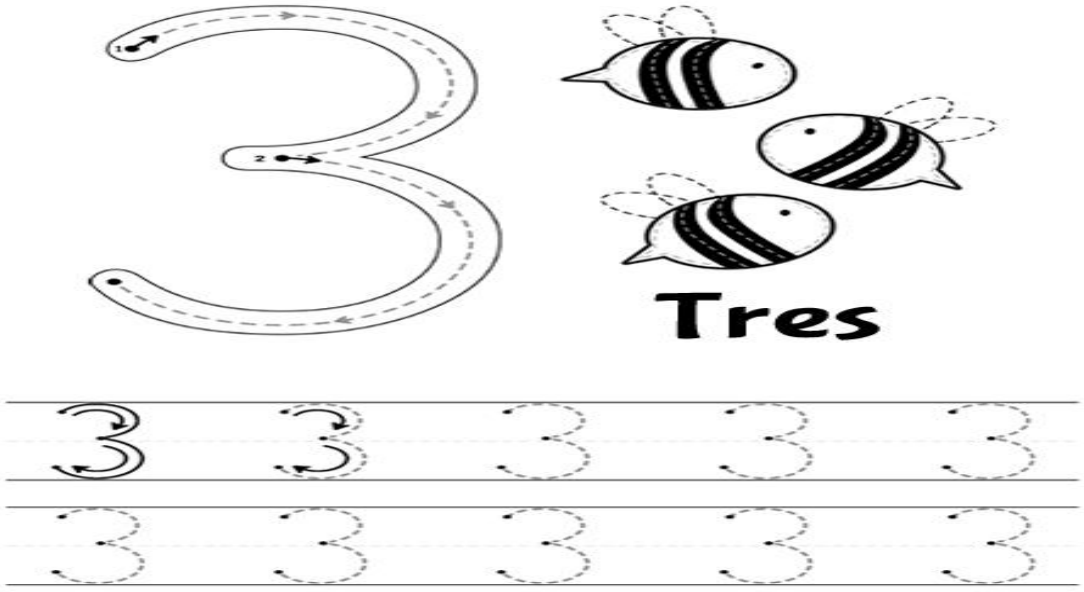

Repasa con lapiz de mina los numeros tres